Saiba +

Aplicando uma ciência exata: exercício de cálculo para construir a escala de medida de um pluviômetro e mensurar o volume de água da chuva

1. Cálculo do volume de chuva armazenado

Para a atividade de construção de pluviômetros com base em garrafas PET são empregados os conhecimentos da Matemática e da Geometria. Considerando que o objeto escolhido para a confecção do pluviômetro foi uma garrafa PET, a figura geométrica trabalhada será um cilindro.

Para medirmos o volume de retido em cilindros circulares retos (como garrafas sem ranhuras nas laterais), devemos:

i. Identificação dos elementos geométricos de um cilindro circular reto: Base, Altura e Raio

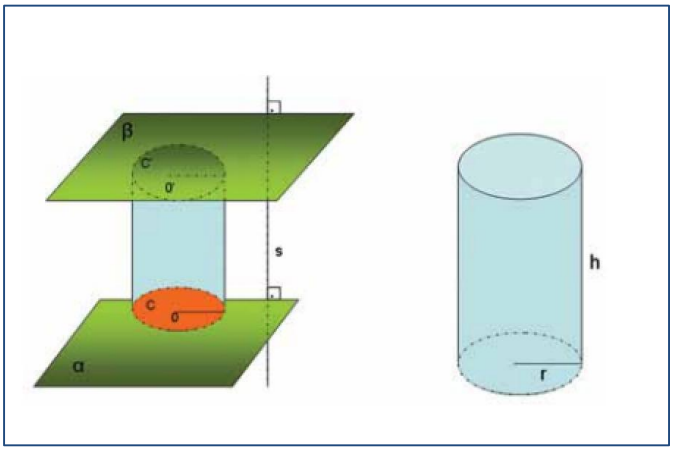

Sejam **α** e **β** dois planos distintos, uma reta **s** secante a esses planos e perpendicular aos planos e um círculo **C** de centro **O** contido no plano **α**. Consideremos todos os segmentos de reta, paralelo a **s**, de modo que cada um deles tenha um extremo pertencente ao circulo **C** e o outro extremo pertencente ao plano **β**.
A reunião de todos esses segmentos de reta é um solido chamado cilindro circular reto limitado de bases **C** e **C´** ou simplesmente cilindro circular reto.
A reta **s** é denominada *geratriz* do cilindro.
Para o cálculo do volume do cilindro, é essencial identificar os elementos:
Base: São as regiões circulares **C** e **C´**
Altura: É a distancia (**h**) entre os dois planos paralelos que contem as bases do cilindro
Raio: É o raio da base circular (**r**)

Fonte: Mundo da Matemática, s/d

ii. Cálculo do volume de um cilindro reto

A fórmula para se obter o volume de um sólido qualquer é:

Volume = Área da base x altura **(A_{base} . H)**

Para um cilindro, se aplica a fórmula:

V = $A_{base}.H \Longrightarrow \quad V = \pi.r^2.h$

Usando as figuras A e B como modelos de um pluviômetro, deveremos calcular a **área**:

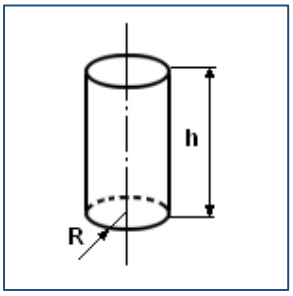

Caso A:

Boca de entrada e corpo do cilindro com a mesma área:

Dimensões do modelo:
d =6,30 cm =0,063m e **r** =0,0315m

$A_{cilindro} = A = \pi(r)^2$

A = π (0,0315)² = **0.00311 m²**

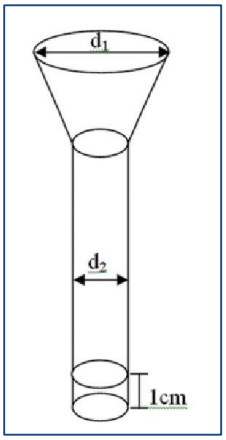

Caso B:

Boca de entrada e corpo do cilindro com áreas diferentes:

Dimensões do modelo:

d1 =15,30 cm = 0,153m e **r1** = 0,0765m e **d2** =6,30 cm =0,063m e **r2** =0,0315m

$A_{boca\ do\ funil} = A_1 = A = \pi(r_1)^2$
$A_{corpo\ do\ cilindro} = A_2 = A = \pi(r_2)^2$

A_1 = π (0,0765)² = 0.01838 m²
A_2 = π (0,0315)² = 0.00311 m²

iii. Construção de escala de medida (régua do pluviômetro)

Para ajustarmos a escala de medição em milímetros (mm) na parede do pluviômetro (ou L/m², se fosse uma área maior, como uma caixa d'água), se deve:

- Completar com água ou outro elemento até a altura de 1 cm a partir do "zero" que for criado na garrafa, criando o nível para a medição.

- Aplicar a fórmula: (exemplo para o caso **B**):

V = A_{base}.H

V = (0,003111m²). 1cm

V = (0,003111m²). 0,01m

V= 0,0000311m³

- Converter o volume da pluviosidade para o primeiro mm a partir do zero:

$$\frac{volume}{área} = \frac{1L}{m^2}$$

Sendo

$$\rho = \frac{volume\ do\ cilindro\ com\ 1cm\ de\ altura}{area\ da\ boca\ do\ funil} = \frac{0,0000311m^3}{0,01838m^2}$$

$$\rho = 0,00169m \Rightarrow \rho = 1,69mm$$

COMO ENTÃO CONSTRUIR A ESCALA?
Temos
1 cm na escala _____ 1,695 pluviosidade
x cm na escala _____ 1 mm de pluviosidade

- Tendo assim a regra de três:

1 cm na escala _____1,695 pluviosidade
x cm na escala _____1 mm de pluviosidade

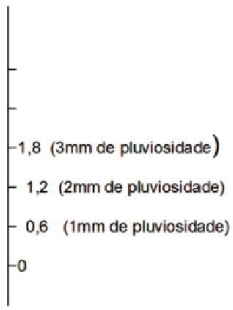

Assim, uma escala para o pluviômetro é:

2. Cálculo do volume de uma chuva de granizo

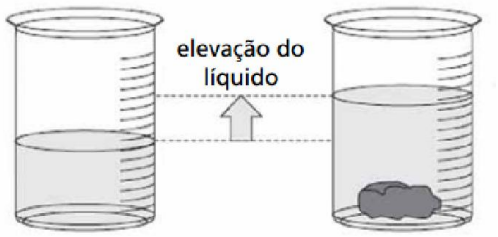

Usando o **princípio de Arquimedes** podemos calcular o volume de qualquer sólido, como as pedras de gelo que se depositaram no pluviômetro. Ao tomar um banho de banheira, Arquimedes reparou que o seu corpo (volume) elevava o nível de água da banheira, assim, pode calcular o volume do seu próprio corpo.

A diferença entre os dois resultados é o volume do sólido.

Deve-se sempre anotar as limitações do dado coletado, para não distorcermos o que de fato aconteceu.

Não esquecer que a medição do registro da chuva de granizo pode não ser exata à realidade, pois dependerá do volume de gelo que caiu dentro do equipamento. Caso

as pedras sejam maiores que a boca de entrada, o pluviômetro não registrará a chuva, ou no caso da boca ser estreita, o volume armazenado pode não ser fiel ao volume da chuva real.

O exercício foi adaptado de: **Série Mundo da Matemática: Medindo a Chuva**. Secretaria de Estado de Educação do Paraná, Brasil. http://ambiente.educacao.ba.gov.br/guias_pedagogicos/2153.pdf (Acesso Março, 2015)